označ vrstevnice, které jsou ve stejné výšce stejným číslem

určí : vrchol - směr svahu - údolíčko - nos

určí kde je vrchol - nos - údolí